LUDO MATHS N° 2

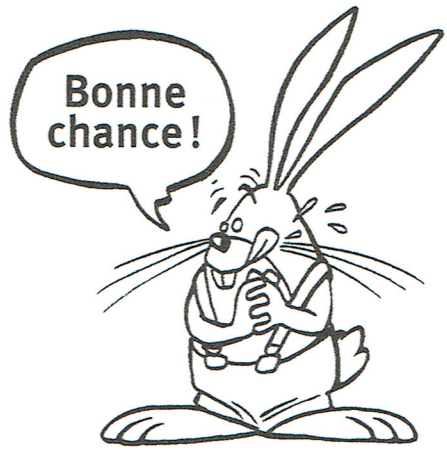

1 Quel gourmand ce Ludo !

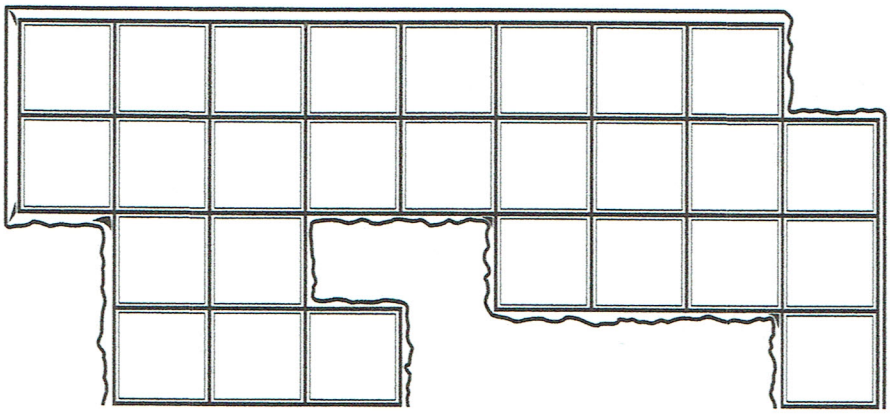

Combien de carrés de chocolat Ludo a-t-il mangés ?

Ludo a mangé ..... carrés de chocolat.

2 Ludo joue aux fléchettes.

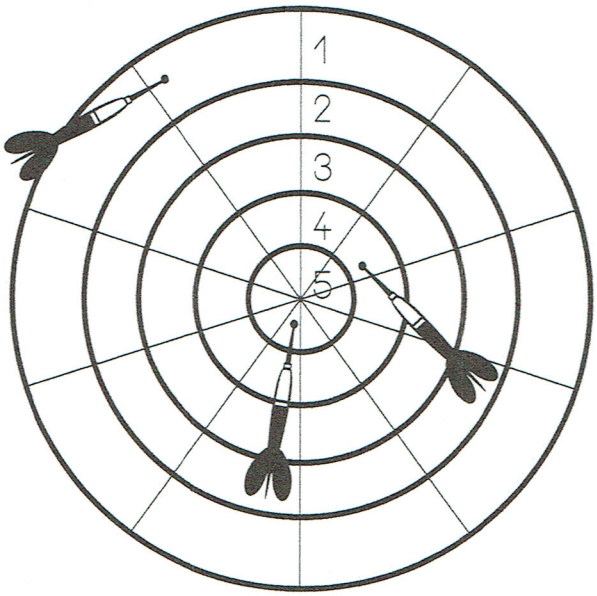

Quel est son score ?

Ludo a marqué ..... points.

3 Le labyrinthe

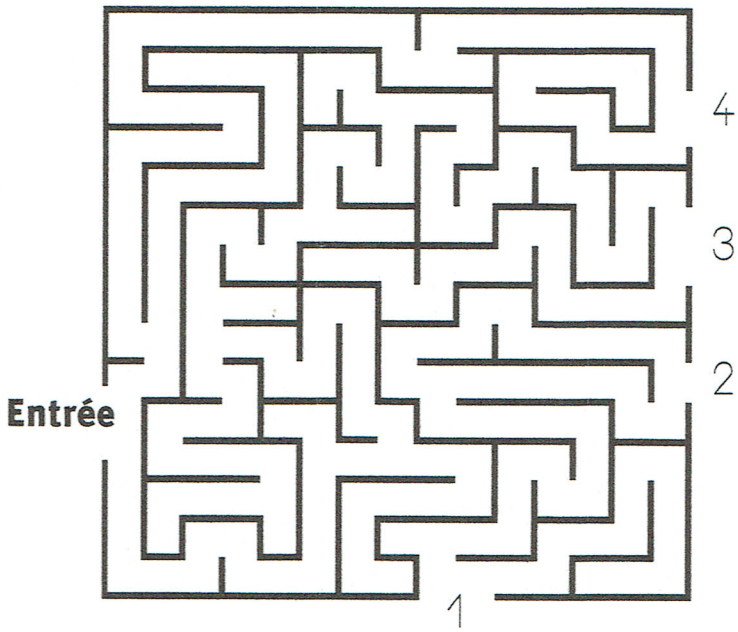

Entoure les numéros des portes par lesquelles Ludo pourra sortir.